ปฐมวัย

ชุดที่ 8

ลองนับดู

ชื่อ.....นามสกุล.....

เลขที่.....ชั้น.....

โรงเรียน.....

ครูอัพเดตดอทคอม | กรมวิชาการ วิชาการไทย

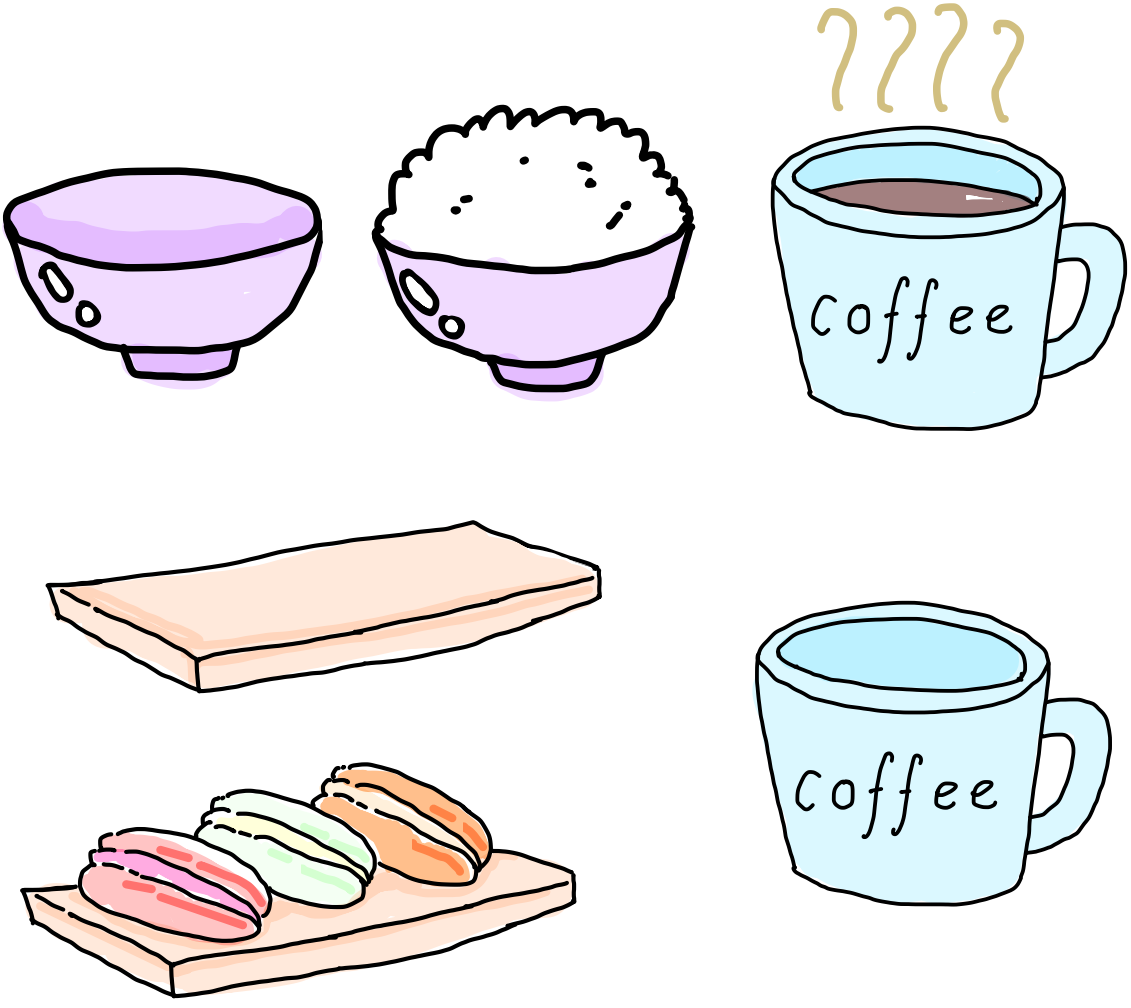

เขียน ✓ ทับภาชนะที่มีสิ่งของอยู่ และเขียน X ทับภาชนะที่ว่างเปล่า

ครูอัพเดตดอทคอม | ครบทุกข่าวสารวงการศึกษาไทย

ลากเส้นจับคู่รูปร่างที่มีความสัมพันธ์กัน

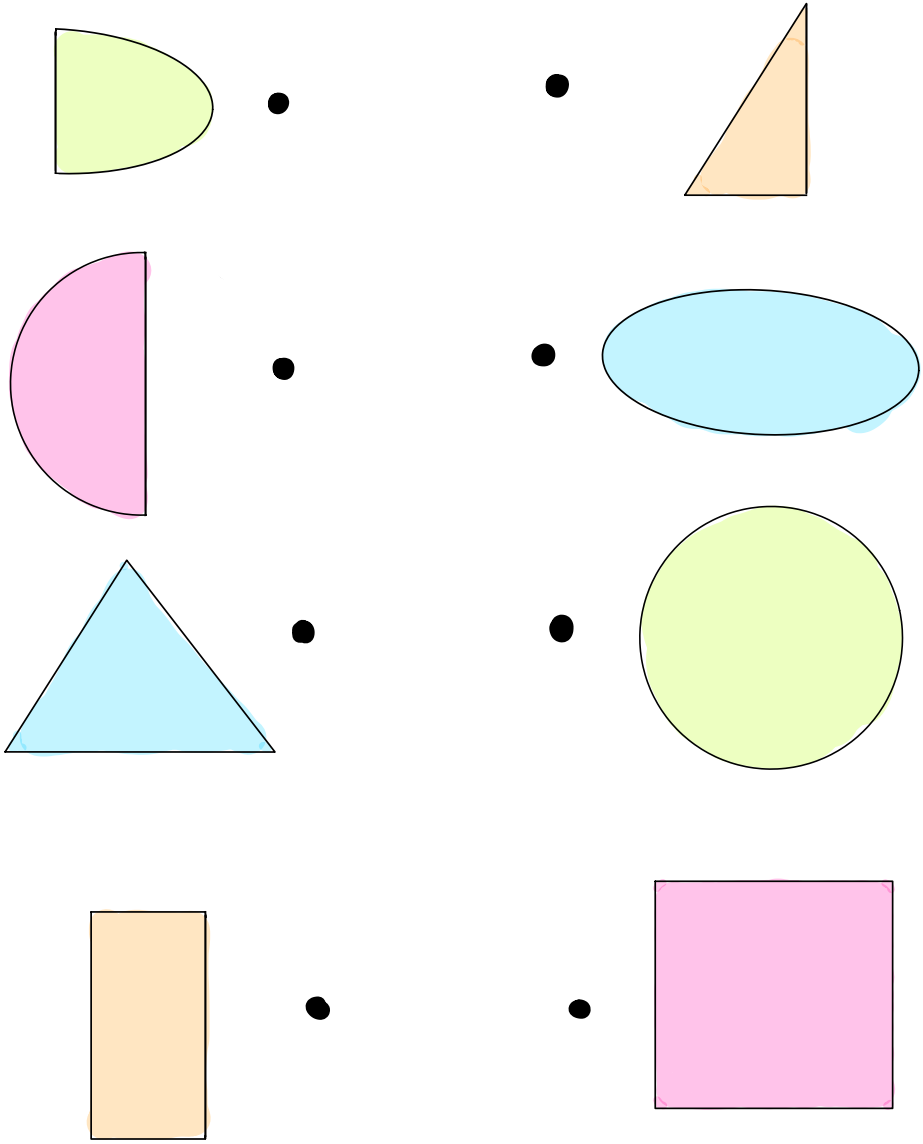

ครูอัพเดตดอทคอม | ครบทุกข่าวสารวงการศึกษาไทย

ลากเส้นจับคู่ผลไม้กับตัวเลขที่มีจำนวนเท่ากัน

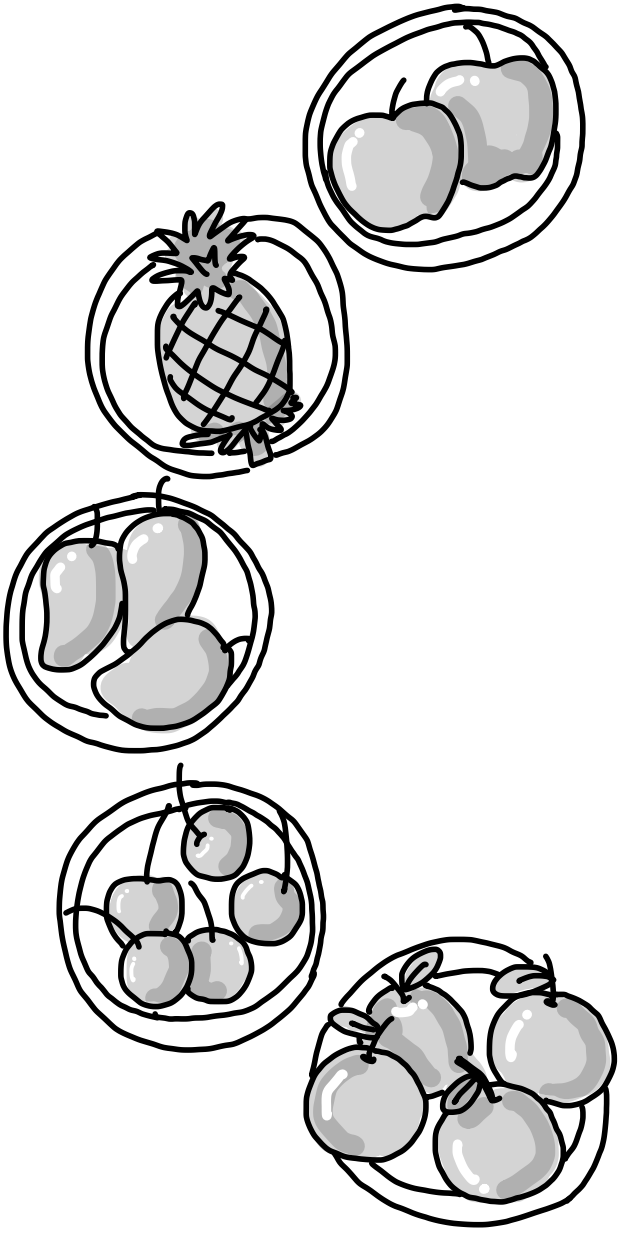

1

2

3

4

5

ครูอัพเดตดอทคอม | ครบทุกข่าวสาร วงการศึกษาไทย

นับจำนวนดอกไม้ในแต่ละแถวแล้วเติมตัวเลขลงในช่องว่าง

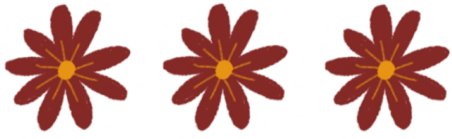	
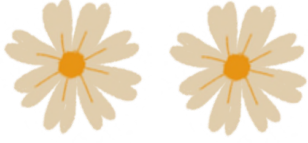	
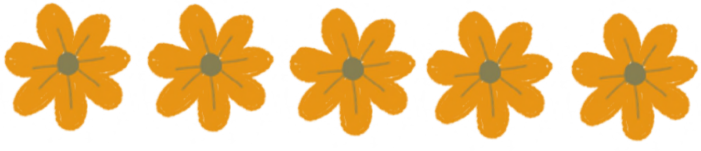	
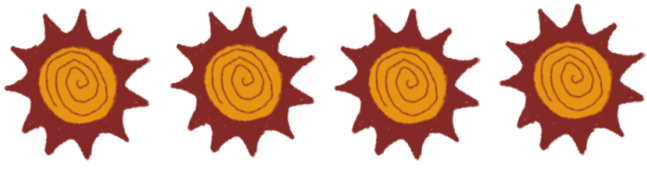	

ครูอัพเดตดอทคอม | กรมทุกข่าวสาร วงการศึกษาไทย

วงกลมตัวเลขที่ตรงกับรูปภาพที่กำหนด

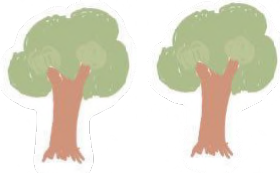	2	1	3
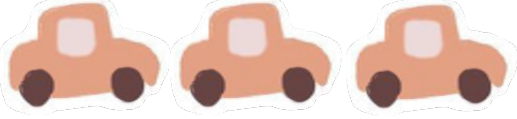	1	2	3
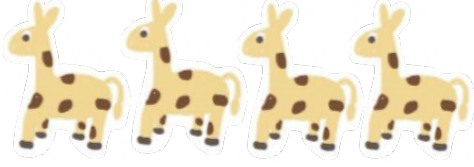	4	3	1
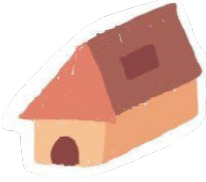	2	1	4

ครูอัพเดตดอทคอม | ครบทุกข่าวสารวงการศึกษาไทย

วงกลมตัวเลขที่ตรงกับรูปภาพที่กำหนด

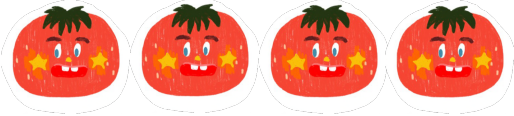	5 6 4
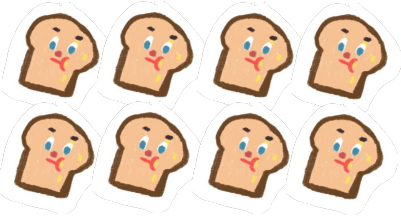	8 7 6
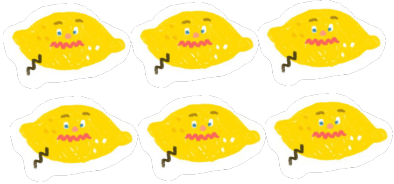	6 5 4
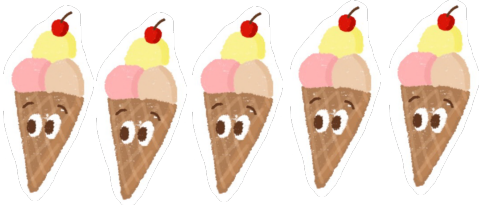	5 6 7
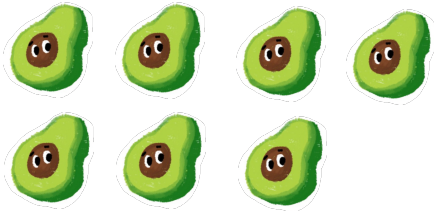	6 7 8

ครูอัพเดตดอทคอม | ครูทุกข่าวสาร วงการศึกษาไทย

โยงเส้นจับคู่ภาพที่มีจำนวนเท่ากัน

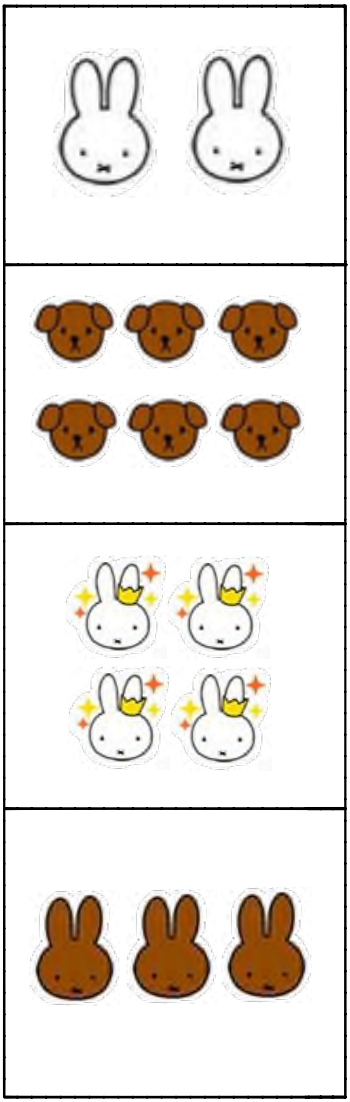

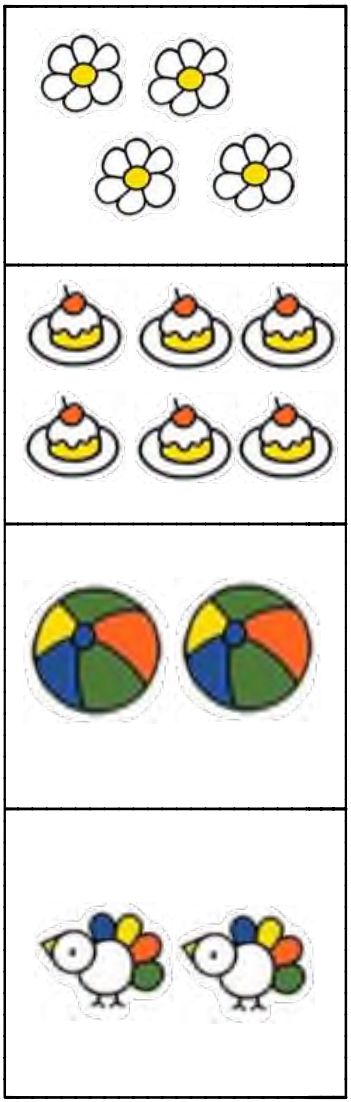

ครูอัพเดตดอทคอม | ครบทุกข่าวสาร วงการศึกษาไทย

ระบายสีตัวเลขที่ตรงกับภาพที่กำหนด

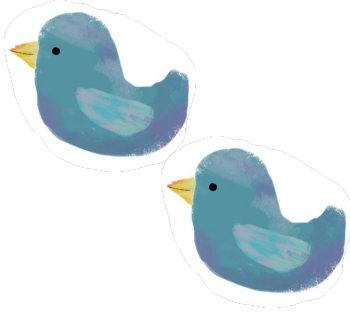

1 2 3

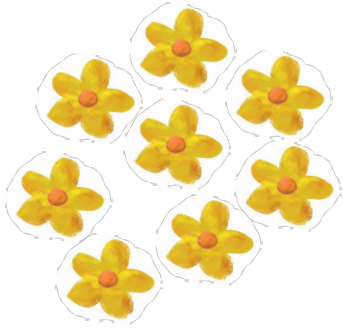

8 6 3

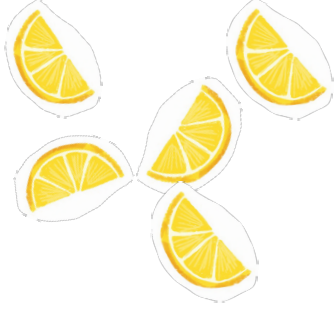

4 5 6

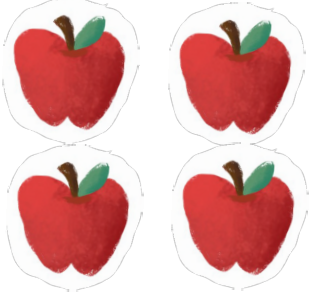

9 7 4

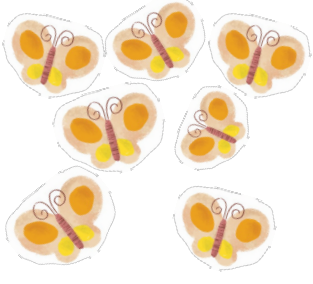

9 8 7

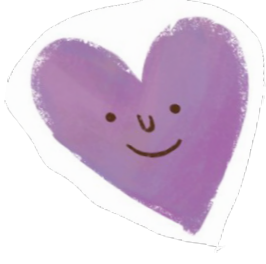

2 1 5

ครูอัพเดตดอทคอม | ครบทุกข่าวสารวงการศึกษาไทย

เขียนวงกลม o ล้อมรอบภาพคำตอบที่ถูกต้อง

สิ่งที่มากกว่า

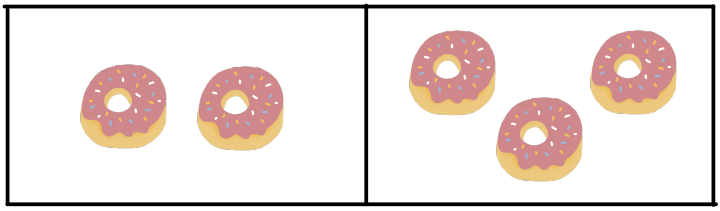

สิ่งที่น้อยกว่า

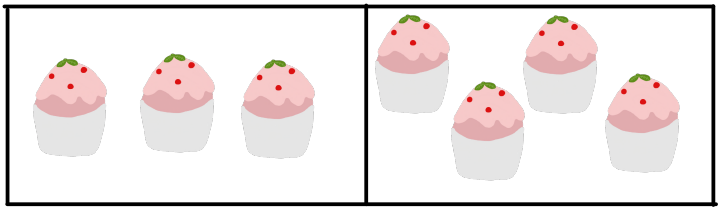

สิ่งที่มากกว่า

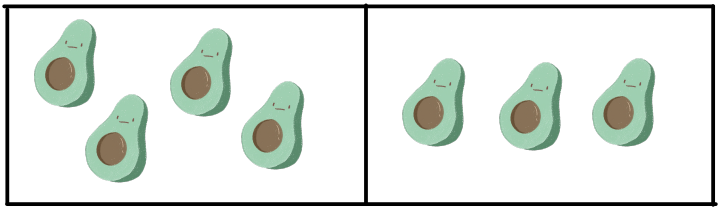

สิ่งที่น้อยกว่า

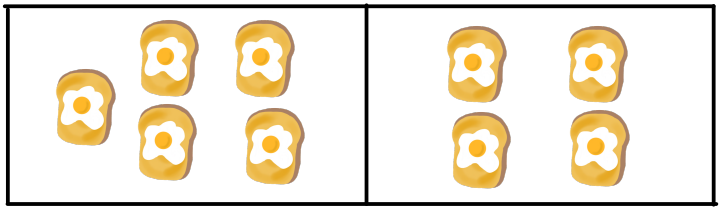

ครูอัพเดตดอทคอม | ครบทุกข่าวสารวงการศึกษาไทย

นับจำนวนผลไม้แล้วเติมตัวเลขลงในช่องว่างให้สัมพันธ์กัน

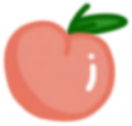 = _____

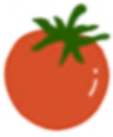 = _____

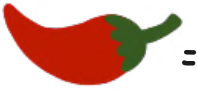 = _____

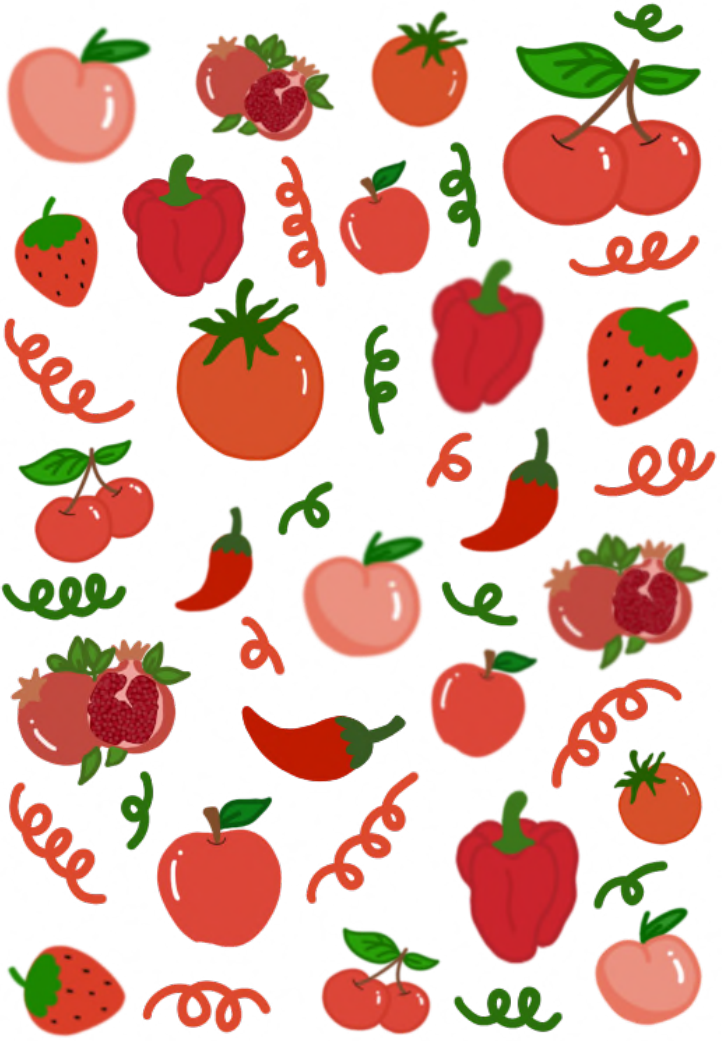

ครูอัพเดตดอทคอม | ครบทุกข่าวสารวงการศึกษาไทย

ครูอัพเดตดอทคอม | ครบทุกข่าวสารวงการศึกษาไทย